ATELIER DE MESURES

J'apprends à exprimer l'aire d'une surface

Consigne : Exprime l'aire de chaque surface à l'aide de l'unité proposée.

Aide

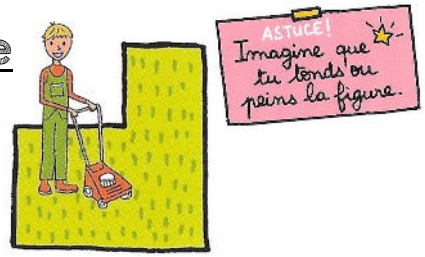

C'est la SURFACE INTÉRIEURE d'une figure géométrique

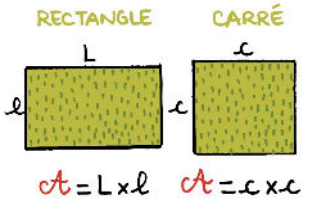

Exprime l'aire de chaque surface à l'aide de l'unité proposée (u.a.).

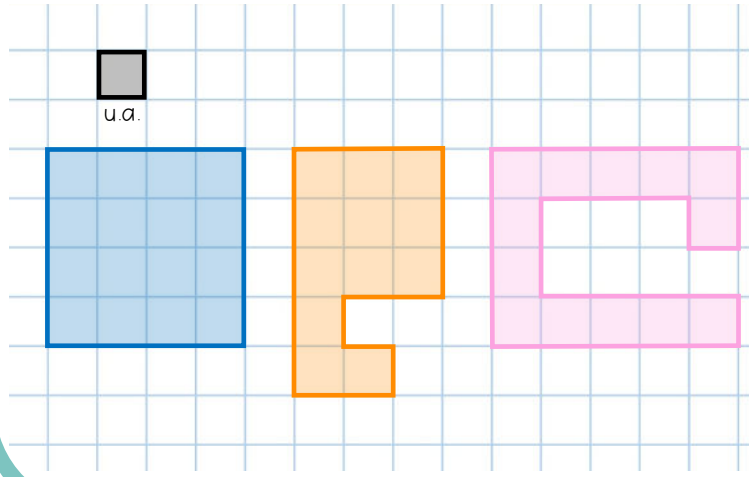

13 u.a. ○

16 u.a. ○

12 u.a. ○

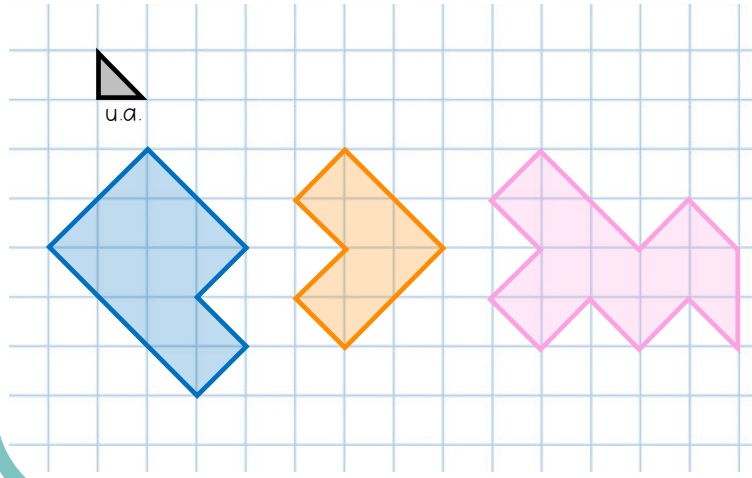

Exprime l'aire de chaque surface à l'aide de l'unité proposée (u.a.).

20 u.a. ○

22 u.a. ○

12 u.a. ○

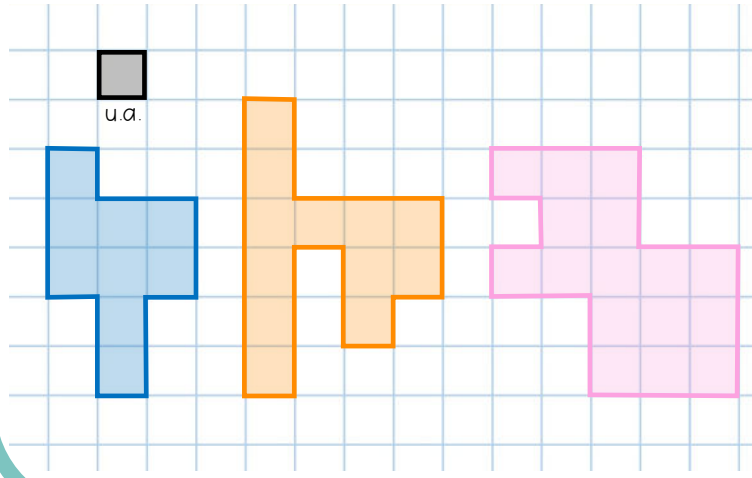

Exprime l'aire de chaque surface à l'aide de l'unité proposée (u.a.).

12 u.a. ○

16 u.a. ○

9 u.a. ○

@monpetitbazardeprof

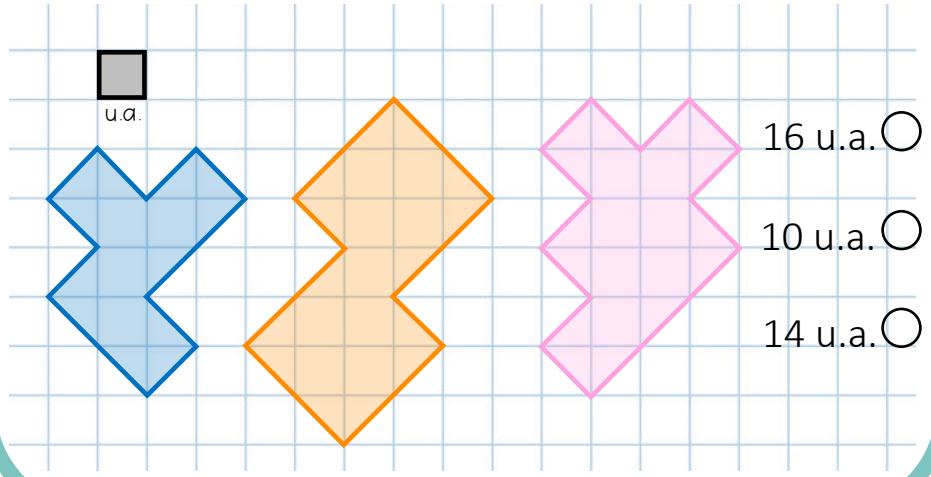

Exprime l'aire de chaque surface à l'aide de l'unité proposée (u.a.).

16 u.a. ○

10 u.a. ○

14 u.a. ○

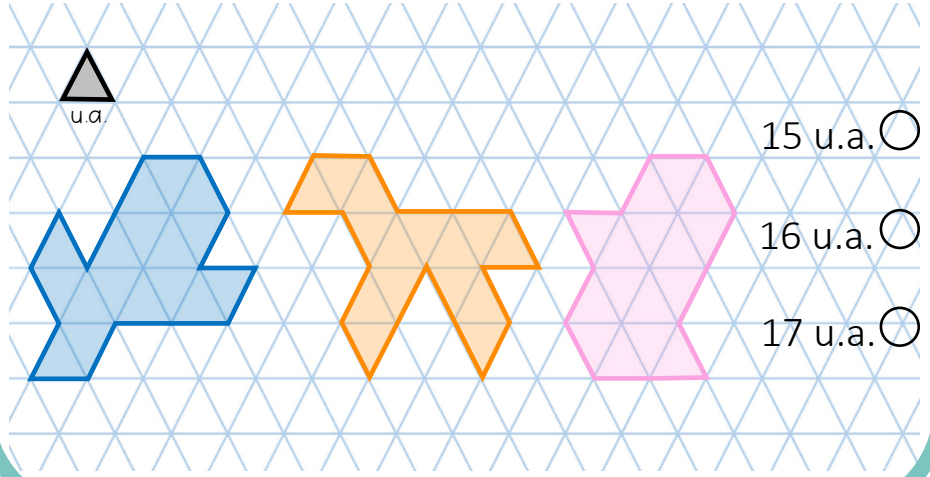

Exprime l'aire de chaque surface à l'aide de l'unité proposée (u.a.).

15 u.a. ○

16 u.a. ○

17 u.a. ○

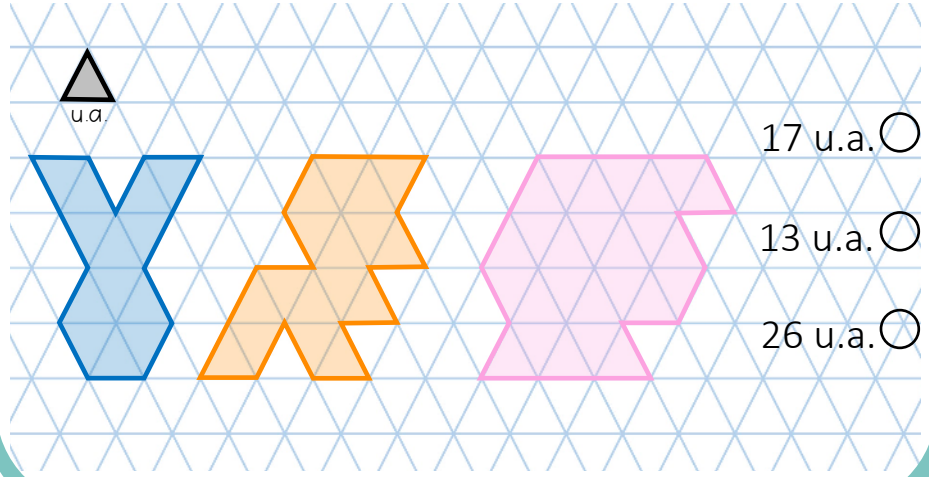

Exprime l'aire de chaque surface à l'aide de l'unité proposée (u.a.).

17 u.a. ○

13 u.a. ○

26 u.a. ○

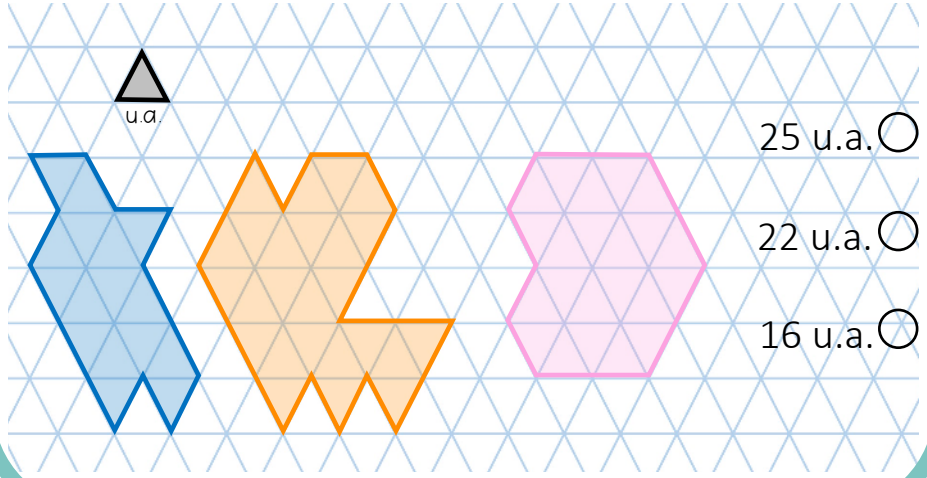

Exprime l'aire de chaque surface à l'aide de l'unité proposée (u.a.).

25 u.a. ○

22 u.a. ○

16 u.a. ○

@monpetitbazardeprof

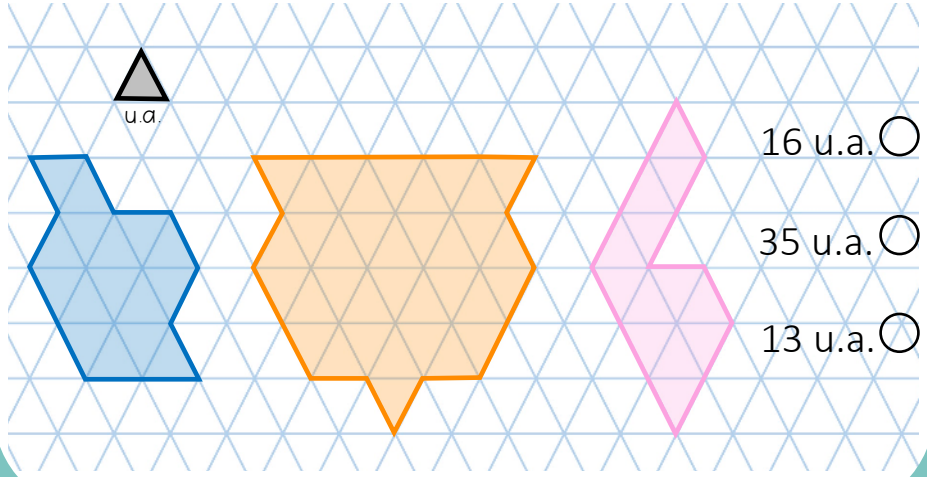

Exprime l'aire de chaque surface à l'aide de l'unité proposée (u.a.).

16 u.a. ◯

35 u.a. ◯

13 u.a. ◯

@monpetitbazardeprof